NOME: _____

TURMA: _____ DATA: ____/_____/_____

@sosprofessoratividades.com

Quilômetros ou metros?

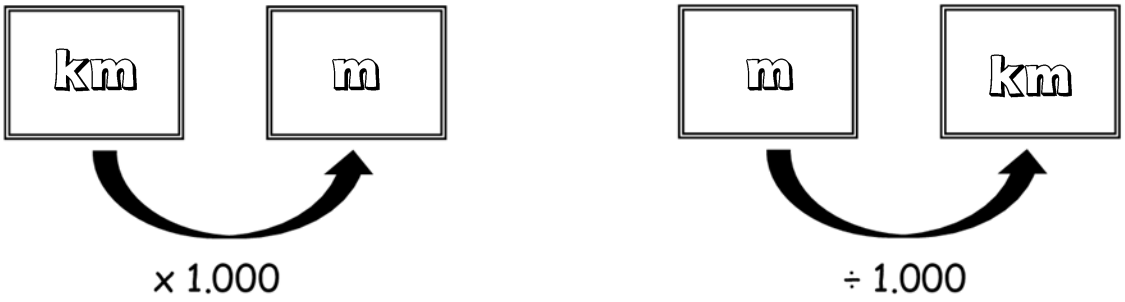

Para transformar metro em quilômetro ou quilômetro em metro, preste atenção na explicação abaixo.

1- Leia as placas e transforme as distâncias em metros.

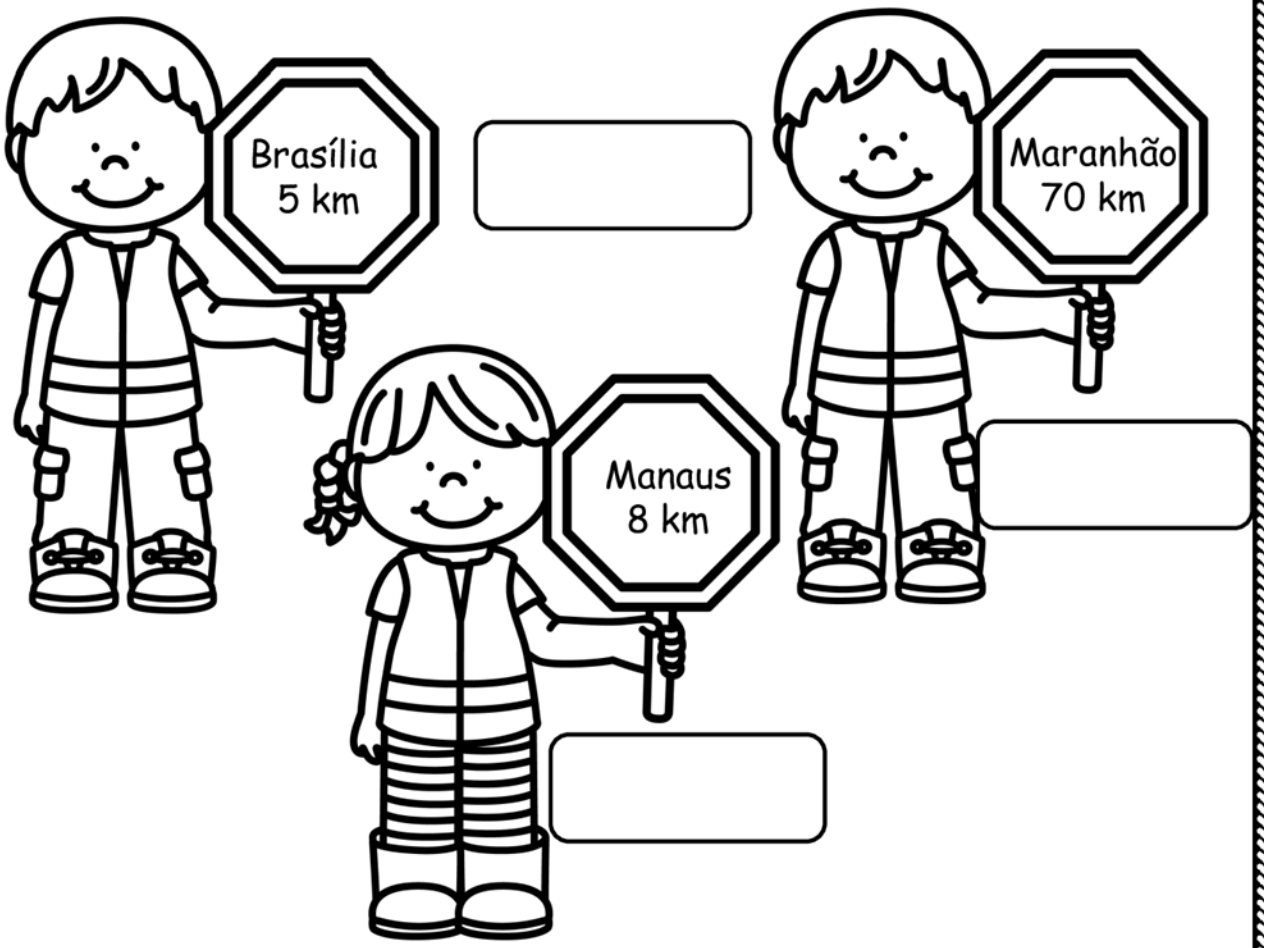

@sosprofessoratividades.com

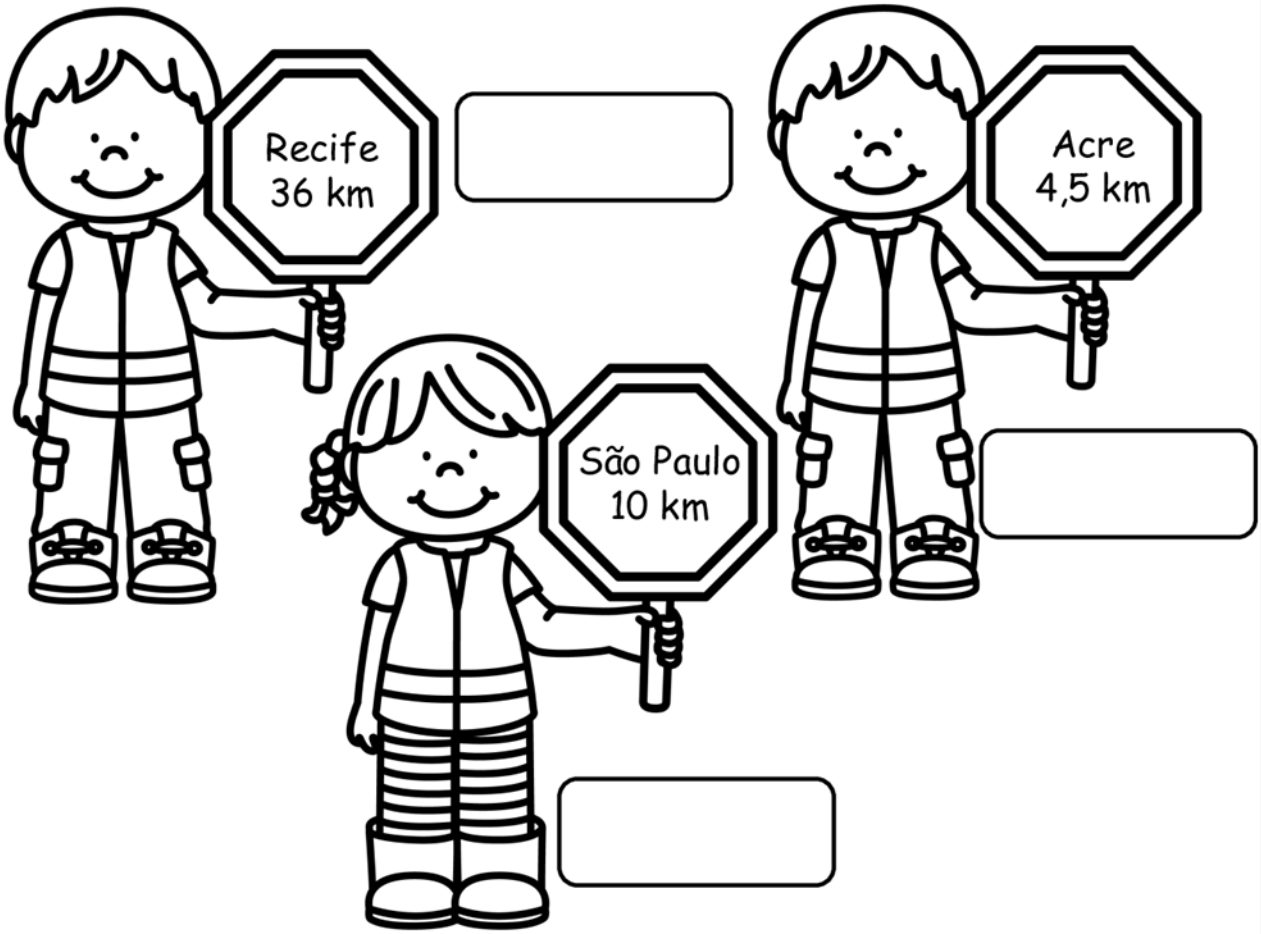

2-

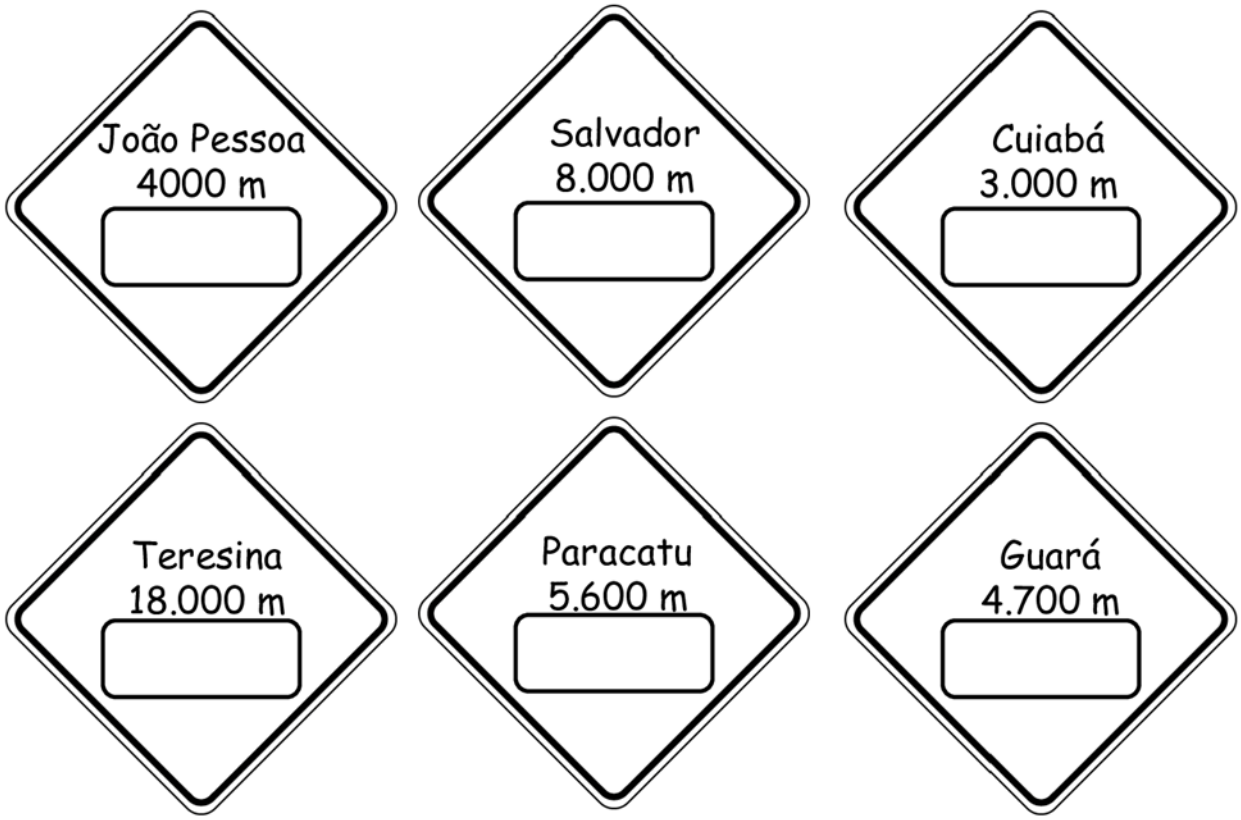

Complete as placas, transformando as distâncias em quilômetros.

@sosprofessoratividades.com

NOME: _____

TURMA: _____ DATA: ____/_____/_____

@sosprofessoratividades.com

Quilômetros ou metros?

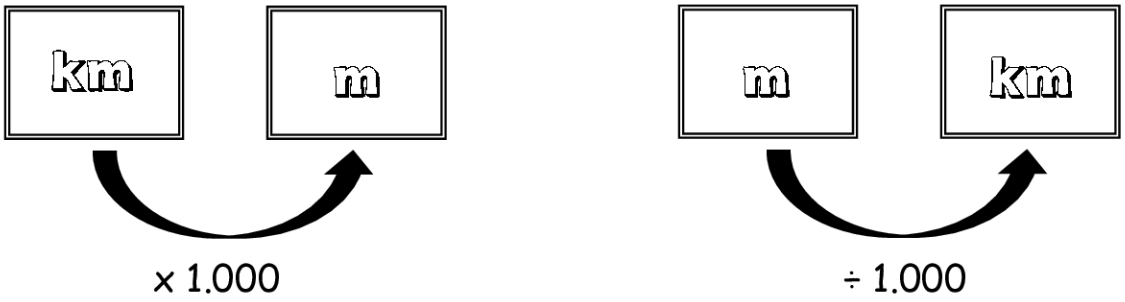

Para transformar metro em quilômetro ou quilômetro em metro, preste atenção na explicação abaixo.

1- Leia as placas e transforme as distâncias em metros.

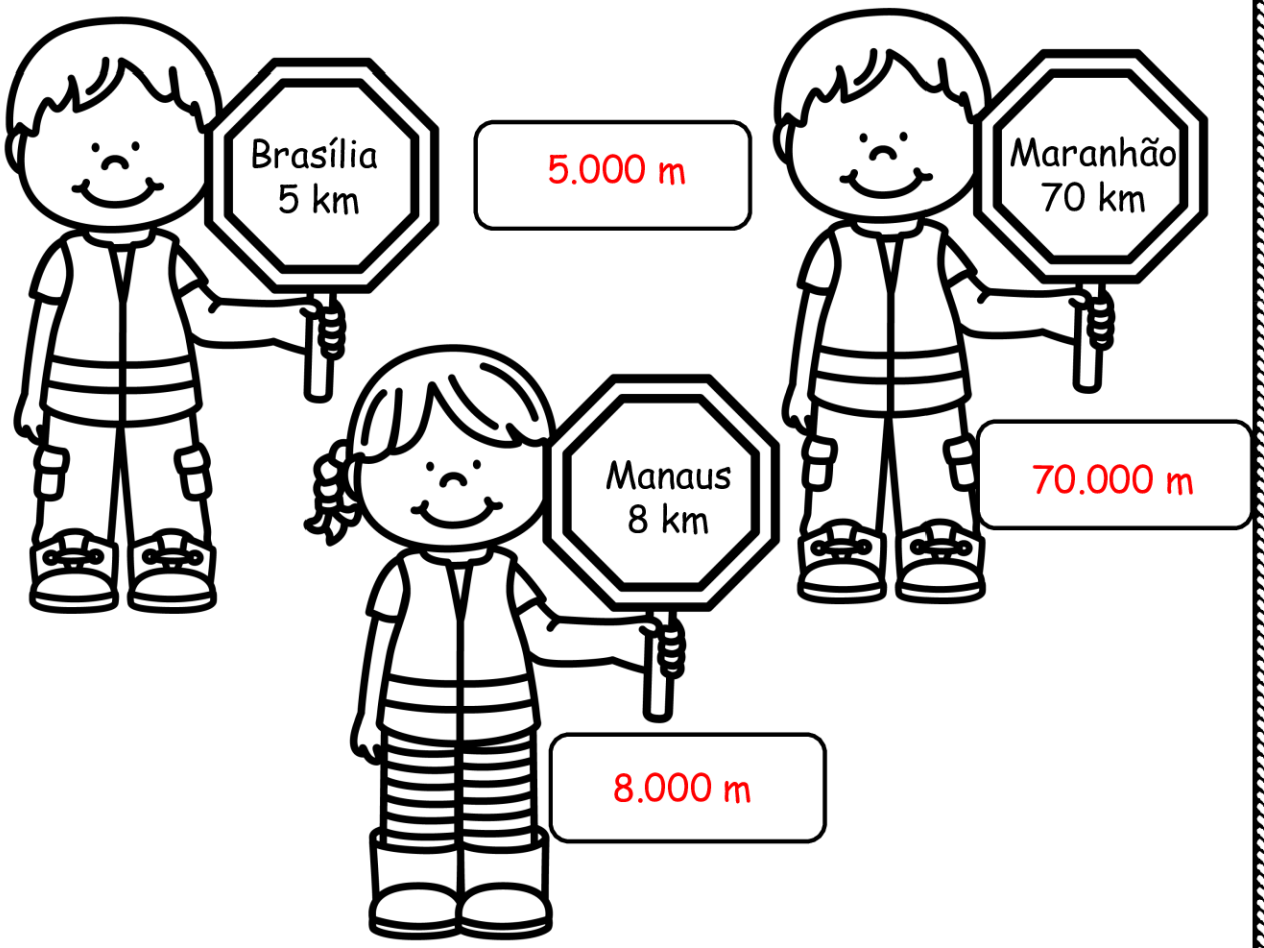

@sosprofessoratividades.com

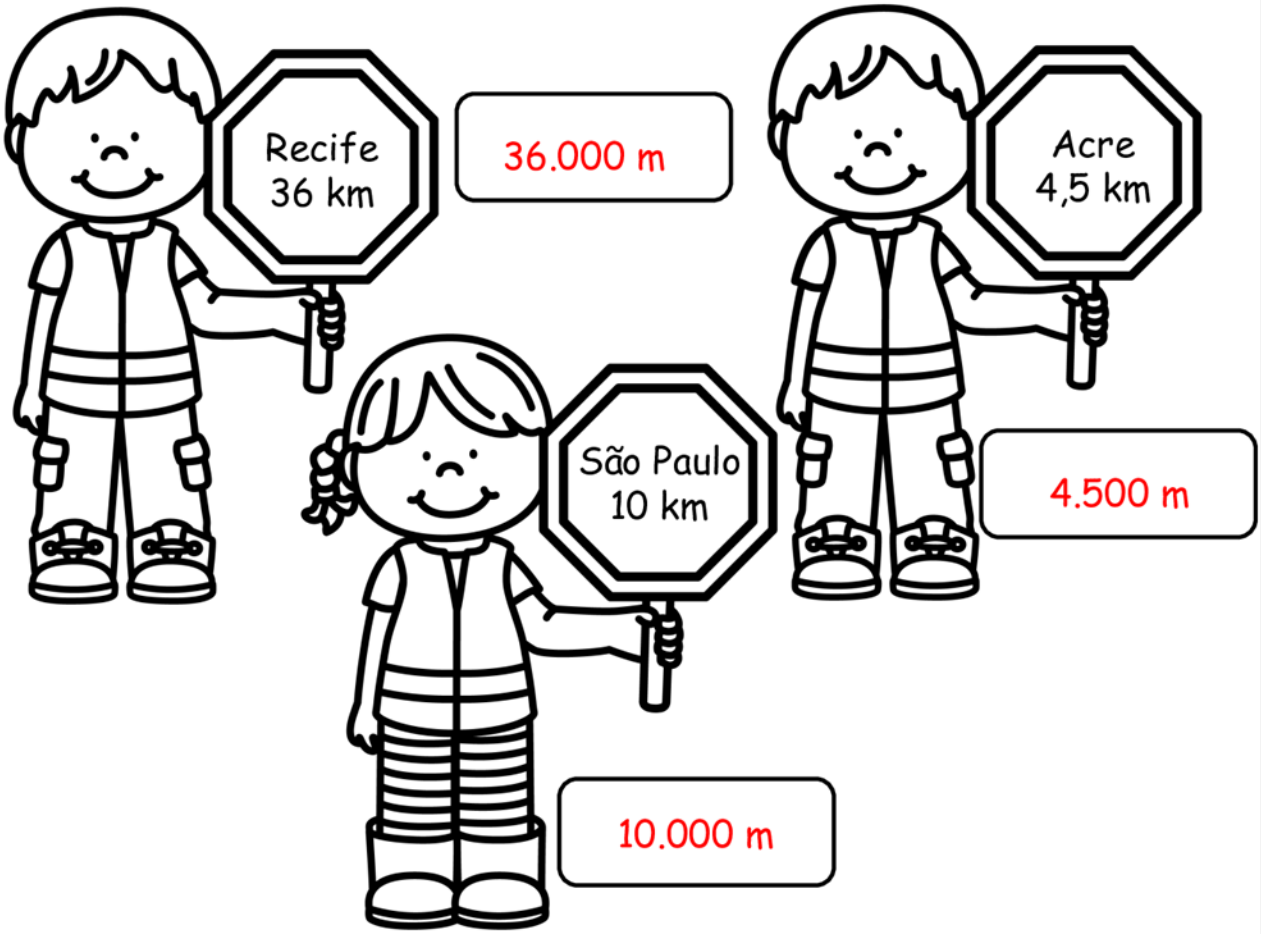

2-

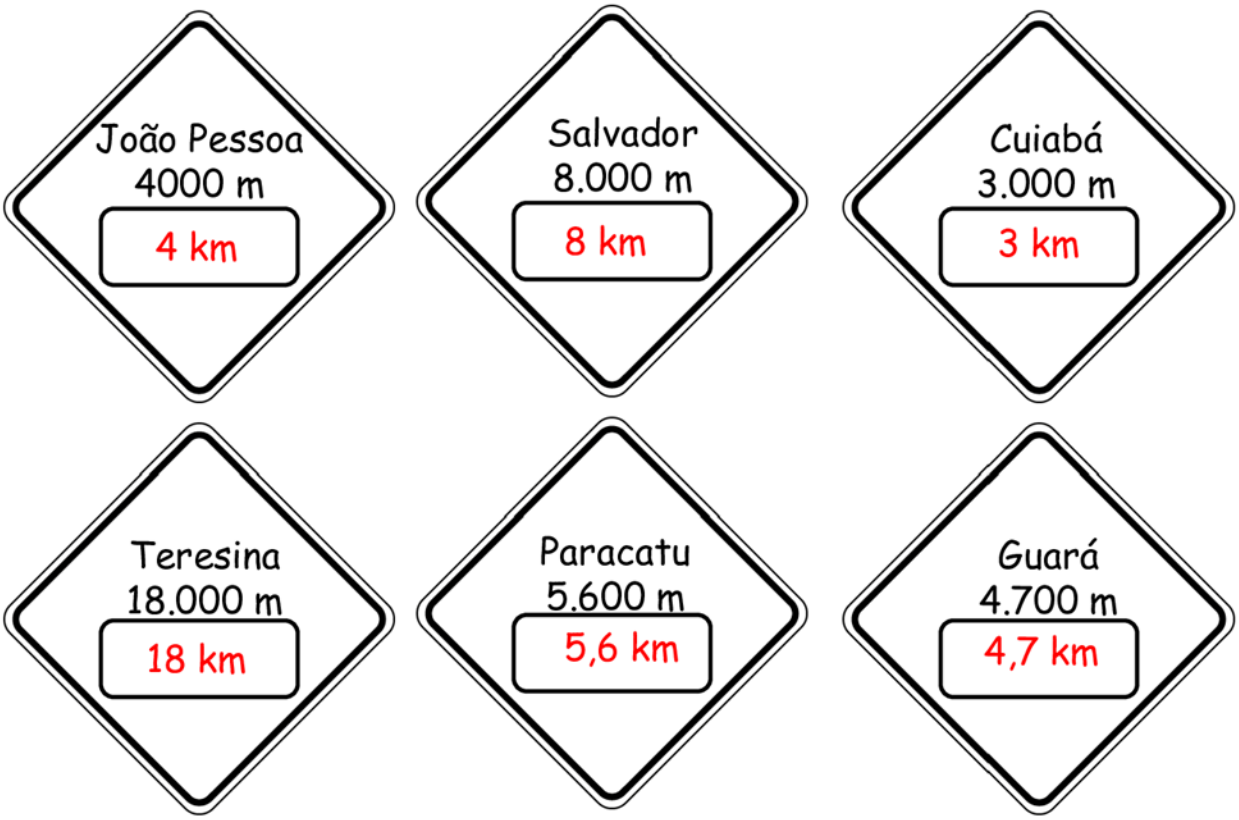

Complete as placas, transformando as distâncias em quilômetros.

@sosprofessoratividades.com

Visite nossas redes sociais

https://sosprofessoratividades.com

https://br.pinterest.com/betasobeta/sosprofessoratividades/

https://www.facebook.com/sosprofessoratividades/

https://www.instagram.com/sosprofessoratividades/

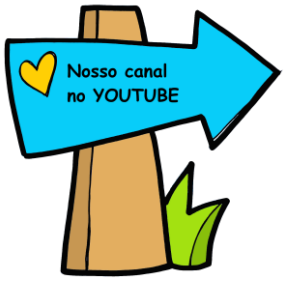

https://www.youtube.com/channel/UCxN9wo1jE1txew9bzd_O58A?view_as=subscriber

Produção: sosprofessoratividades.com

Este material é totalmente gratuito e elaborado por @sosprofessoratividades.com. Todas as atividades do blog/site são protegidas pela lei dos direitos autorais, nº 9.610/98 – proibido a venda, cópias para outros sites, blogs ou redes sociais.

Direito de imagens